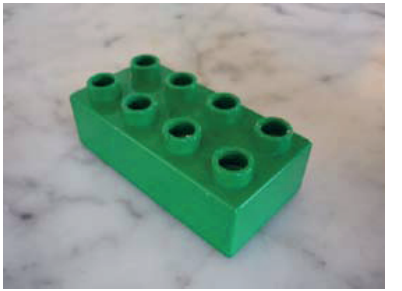

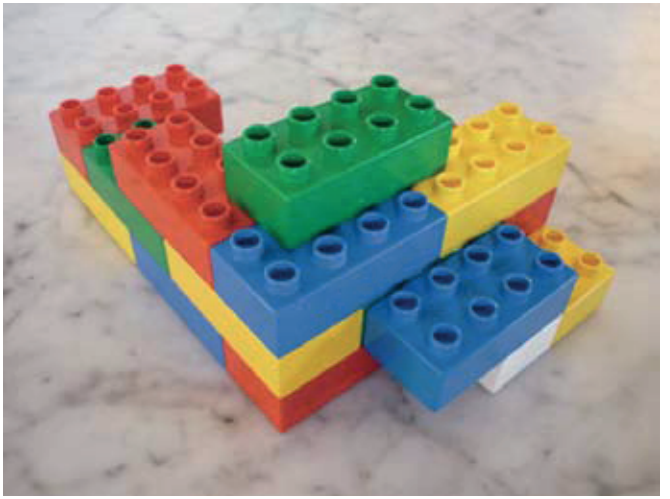

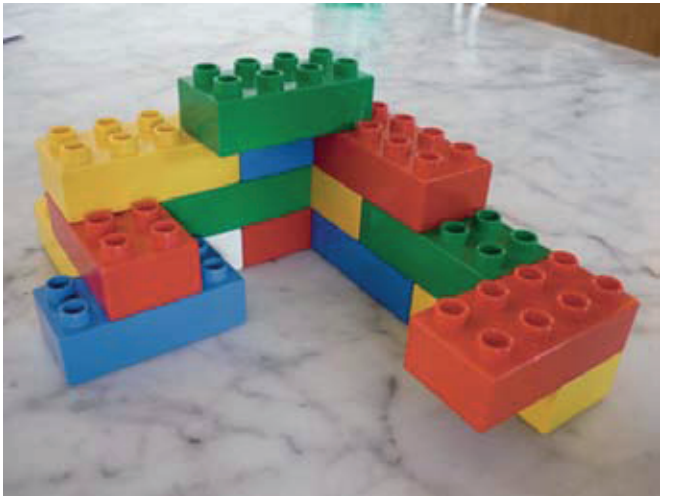

Comptage

Avec des éléménts qui ont des couleurs différentes
mais qui ont tous cette forme:

on a construit un solide dont voici deux photos prises sous deux angles différents:

Combien d'éléments a t'on utilisés ?