Feuille-réponse

Rallye 2020 — Irem Paris-Nord

Cadre à remplir par l'enseignant

La classe a-t-elle été inscrite sur internet ? (il n'est pas trop tard) ☐ Oui ☐ Non

Si oui, inscrivez ici le numéro d'inscription reçu par mail : _____

Nom du groupe (Ex : "6ème3" ou "CM2A" ou "Euclide") _____

☐ CM1 ou CM2 ☐ Mixte école-collège ☐ 6ème

École	Collège
Classe : _____ Nombre d'élèves* : _____	Classe : _____ Nombre d'élèves* : _____
Nom de l'enseignant : _____	Nom de l'enseignant : _____
Adresse : École _____	Adresse : Collège _____
Code postal : _____	Code postal : _____
Ville : _____	Ville : _____
e-mail : _____	e-mail : _____

* Pour les groupes mixtes, indiquer le nombre d'élèves de la classe qui font partie de ce groupe (en général, moins de 15).

Commentaires éventuels de l'enseignant :

Commentaires ou suggestions éventuels de la classe :

Épreuve 1 : Puzzle de symboles

Collez les pièces des puzzles ci-dessous :

★ ★

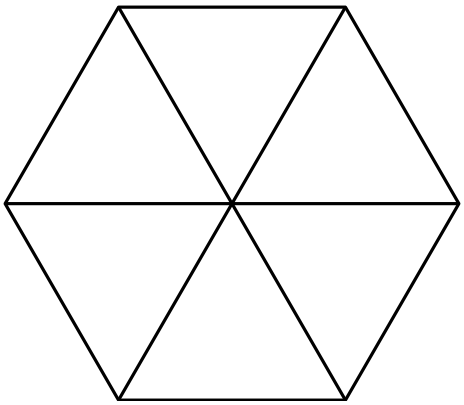

★ ★ ★

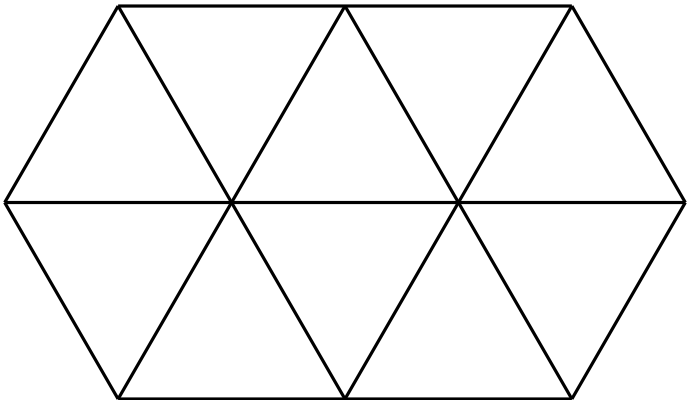

★ ★ ★ ★

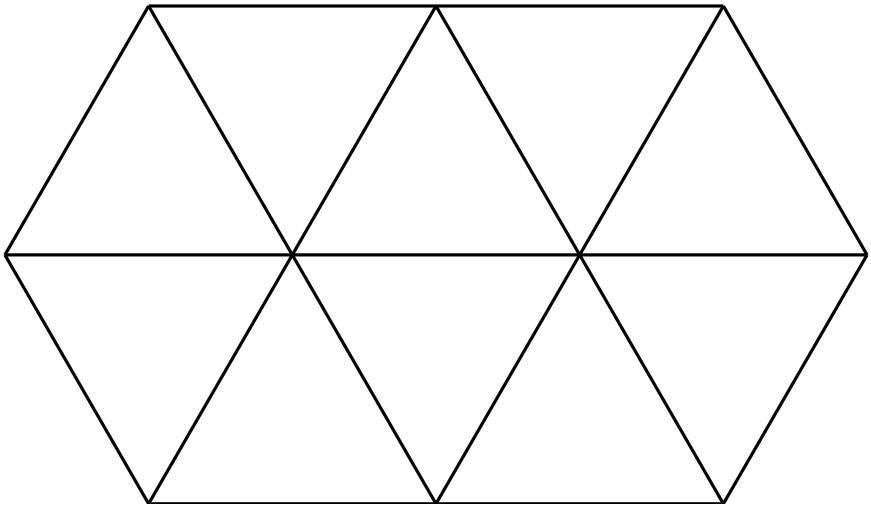

Commentaires :

Épreuve 2 : Étoiles magiques

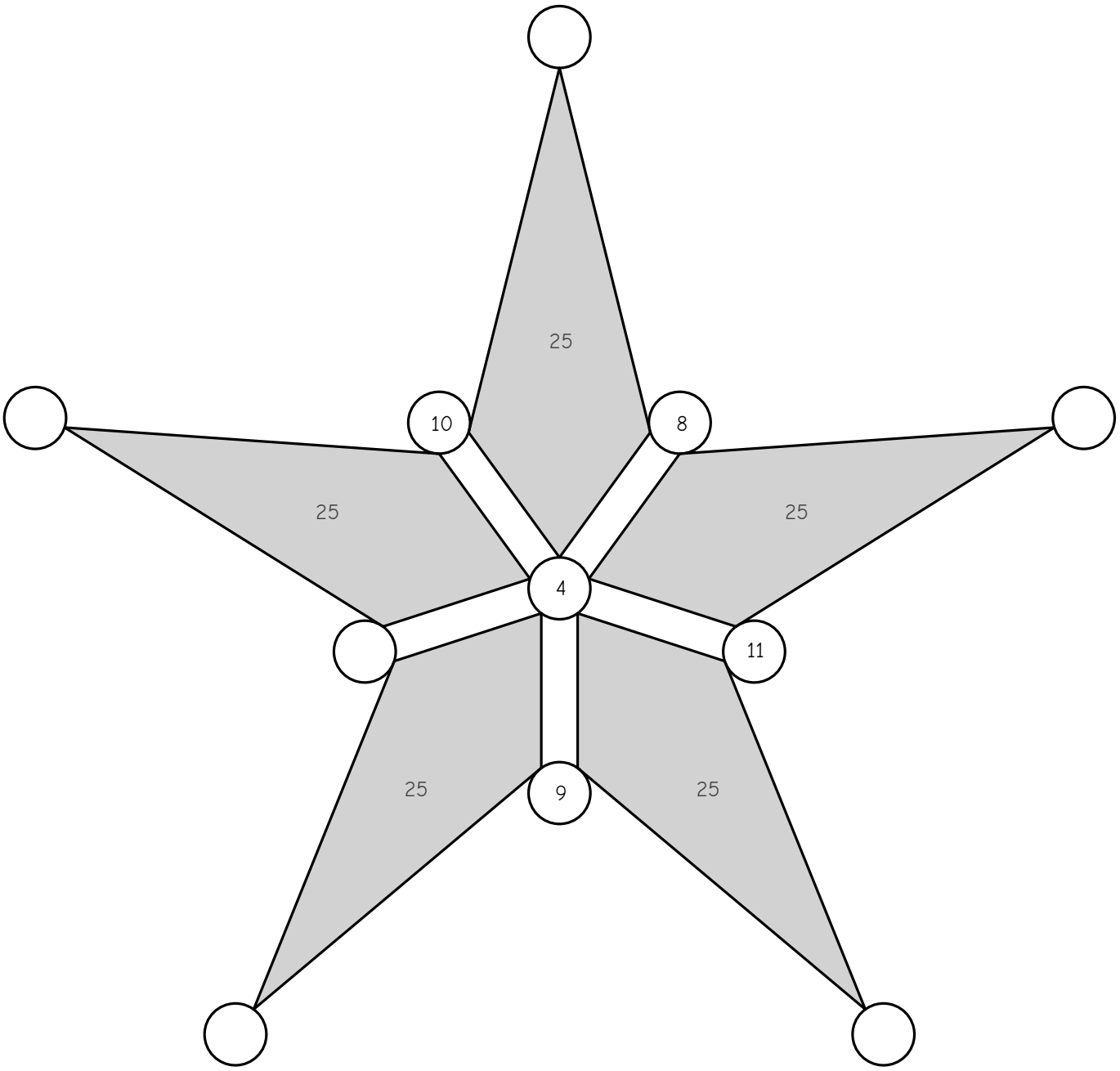

★ ★

Commentaires :

(Suite de l'épreuve 2)

★ ★ ★

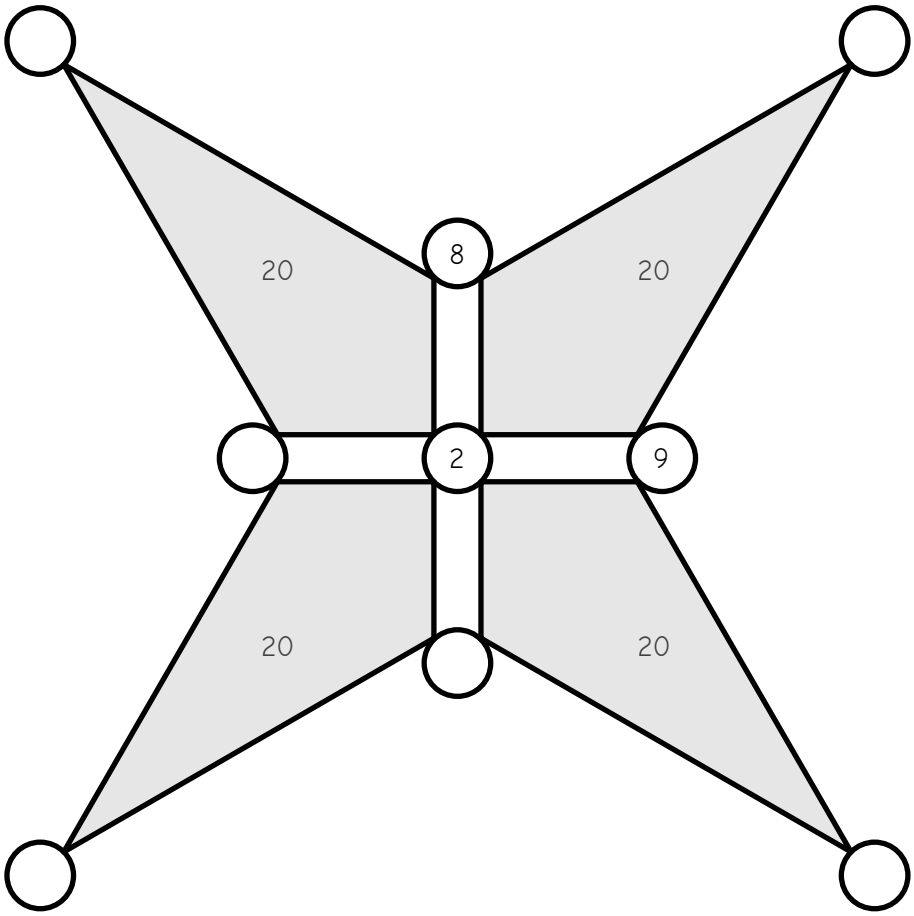

★ ★ ★ ★

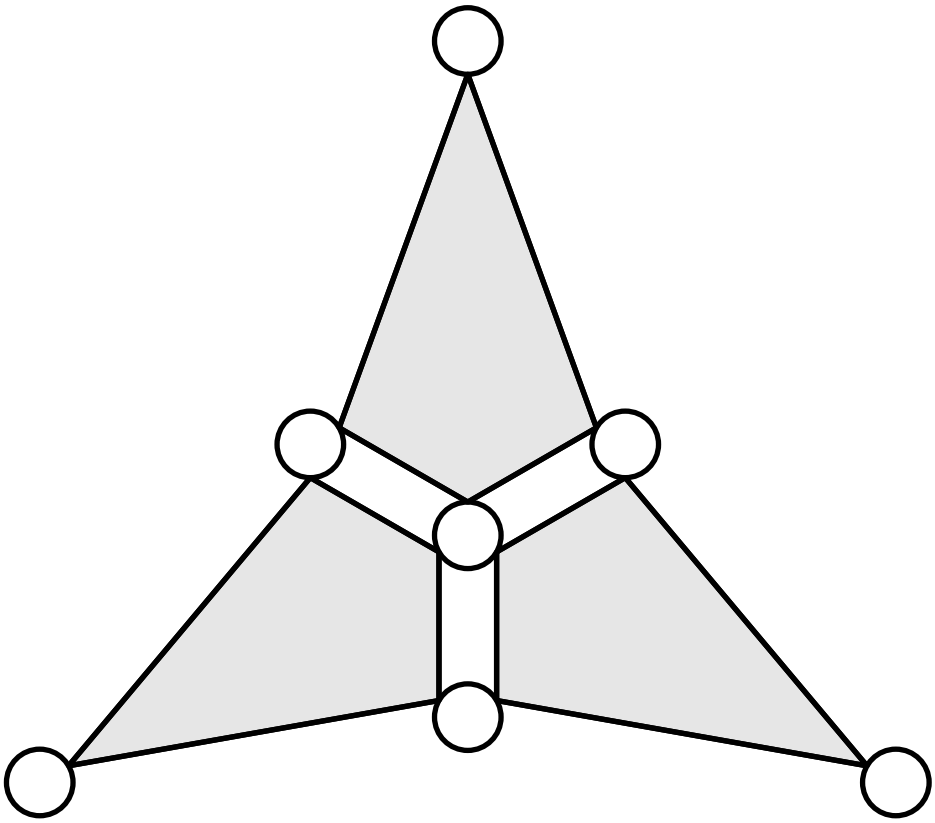

Épreuve 3 : L'étoile compassée

Commentaires :

Épreuve 4 : Les jetons

★ ★

Je garde le jeton :

Part de l'enfant n°1 :

Part de l'enfant n°2 :

★ ★ ★

Je garde le jeton :

Part de l'enfant n°1 :

Part de l'enfant n°2 :

Part de l'enfant n°3 :

★ ★ ★ ★

Je garde le jeton :

Part de l'enfant n°1 :

Part de l'enfant n°2 :

Part de l'enfant n°3 :

Commentaires :

Épreuve 5 : Ombres chinoises

★ ★

Collez ici le polygone à **12 côtés** :

Collez ici le polygone à **7 côtés** :

Collez ici le polygone à **6 côtés** :

★ ★ ★

Collez ici le polygone à **4 côtés** :

Collez ici le polygone à **5 côtés** :

Collez ici le polygone à **10 côtés** :

★ ★ ★ ★

Tracez vos triangles ci-dessous :

5	6	7
8	9	10
11	12	13

Commentaires :

Épreuve 6 : Perspective isométrique

★ ★

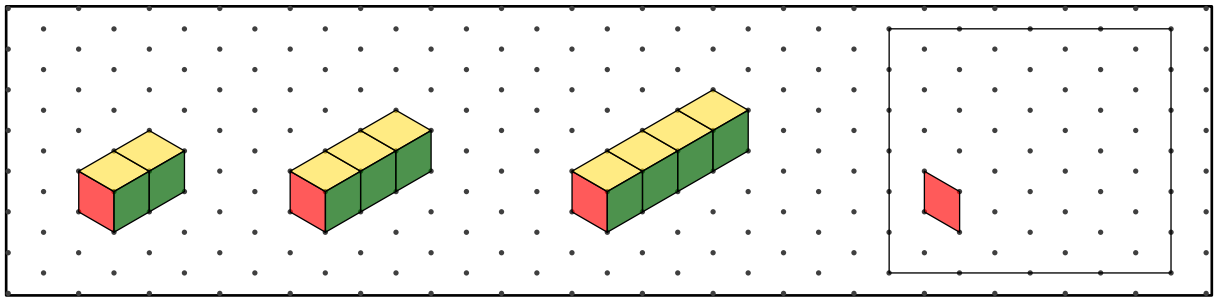

★ ★ ★

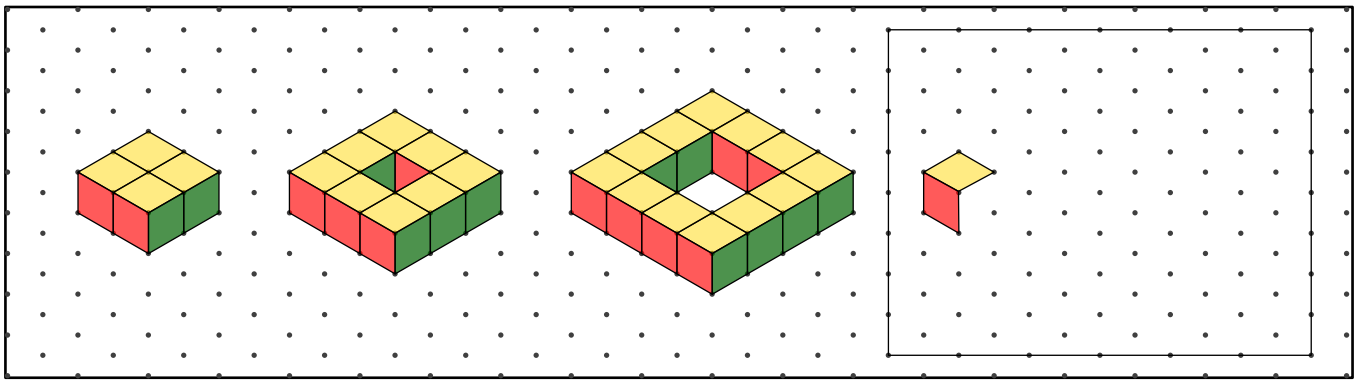

★ ★ ★ ★

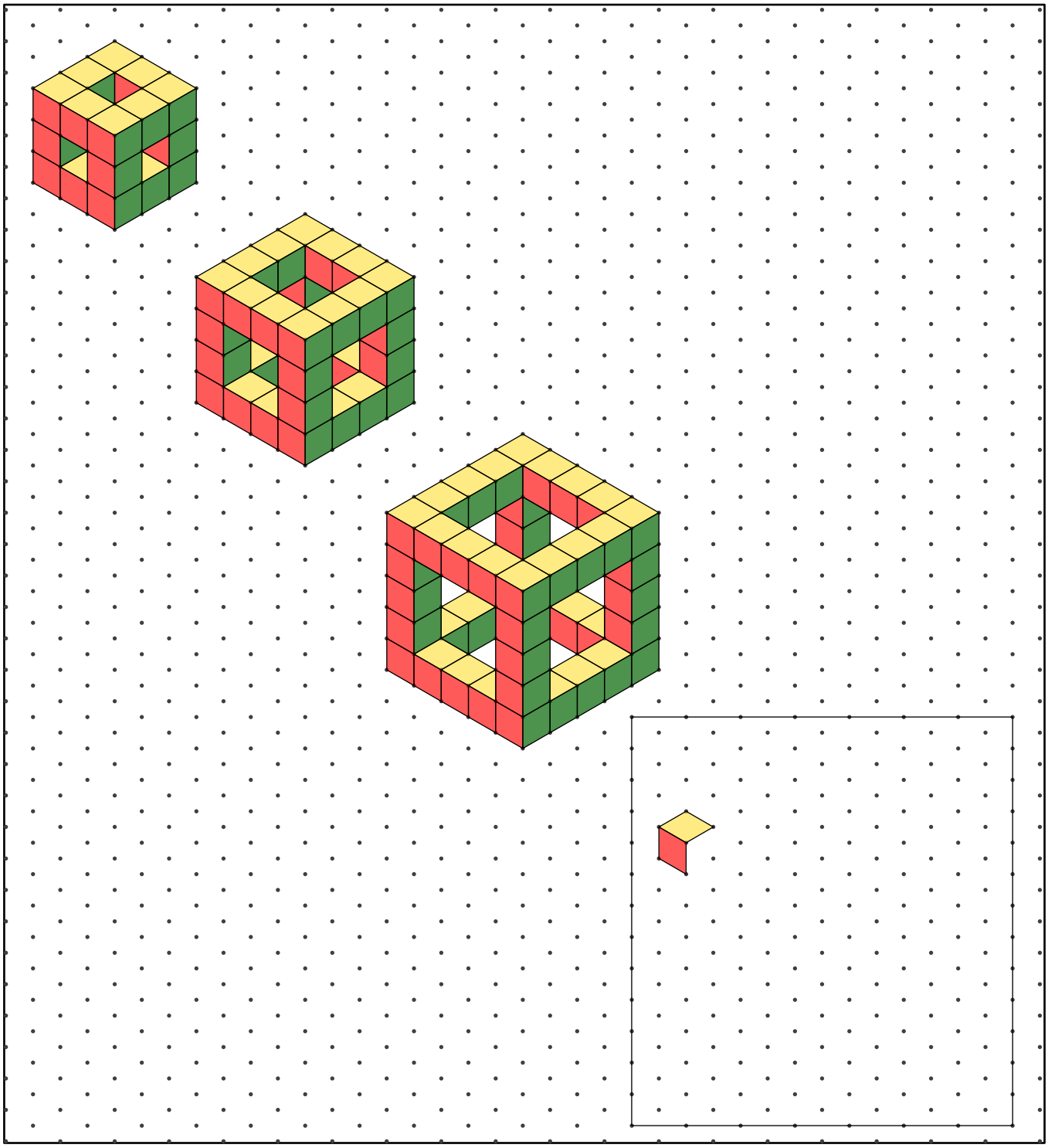

Commentaires :

Épreuve 7 : Codage affine

★ ★

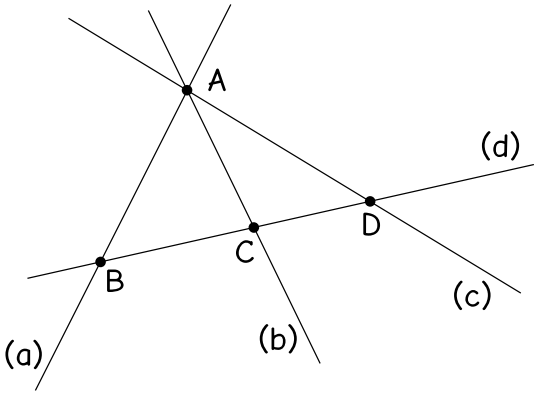

Codez les figures en cochant les cases qui conviennent dans les tableaux :

	(a)	(b)	(c)	(d)
A				
B				
C				
D				

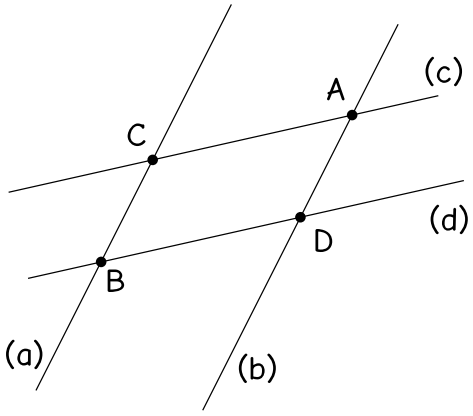

	(a)	(b)	(c)	(d)
A				
B				
C				
D				

Les droites (a) et (b) sont parallèles.

Les droites (c) et (d) sont parallèles.

Commentaires :

(Suite de l'épreuve 7)

★ ★ ★

Décodez les tableaux suivants en traçant des figures qui leur correspondent. Vous préciserez sur la figure si certaines droites tracées sont parallèles.

→

	(a)	(b)	(c)	(d)
A	×			×
B	×	×	×	
C		×		×

→

	(a)	(b)	(c)	(d)
A		×	×	
B	×		×	
C	×	×		
D	×			×
E		×		×
F			×	×

★ ★ ★ ★

Décodez le tableau suivant, en précisant les droites parallèles s'il y en a.

→

	(a)	(b)	(c)	(d)	(e)
A				×	×
B	×	×	×		
C			×	×	
D		×		×	
E	×			×	
F			×		×
G		×			×
H	×				×

Épreuve 8 : Assemblages de *triblox*

Pour chaque niveau, entourez l'intrus et dessinez les lignes de collage sur les assemblages de *triblox*.

★ ★

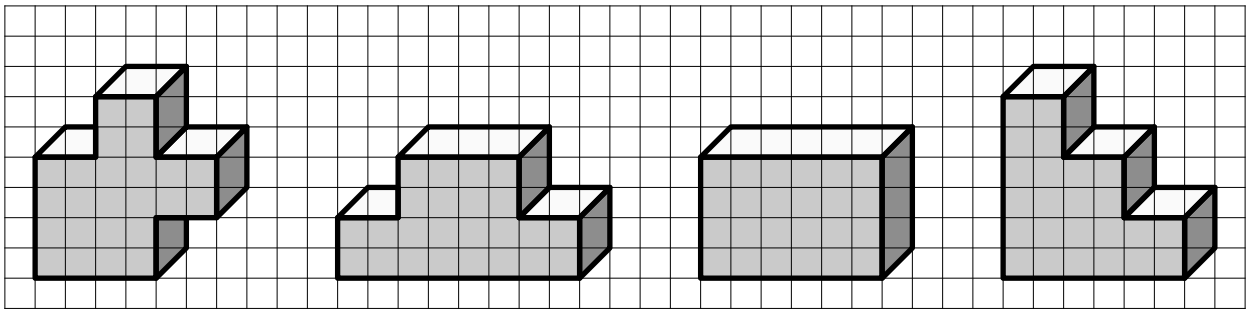

★ ★ ★

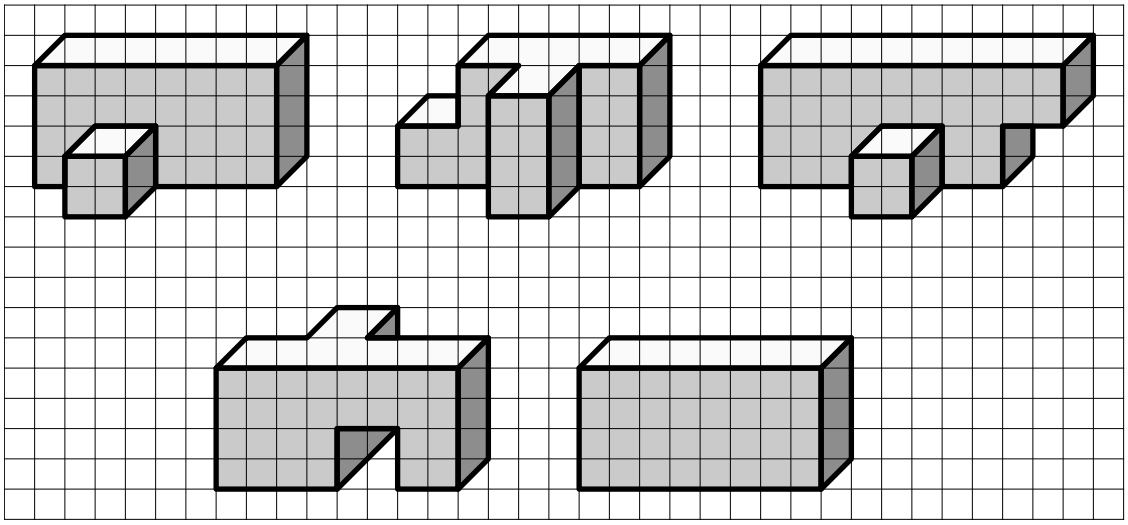

★ ★ ★ ★

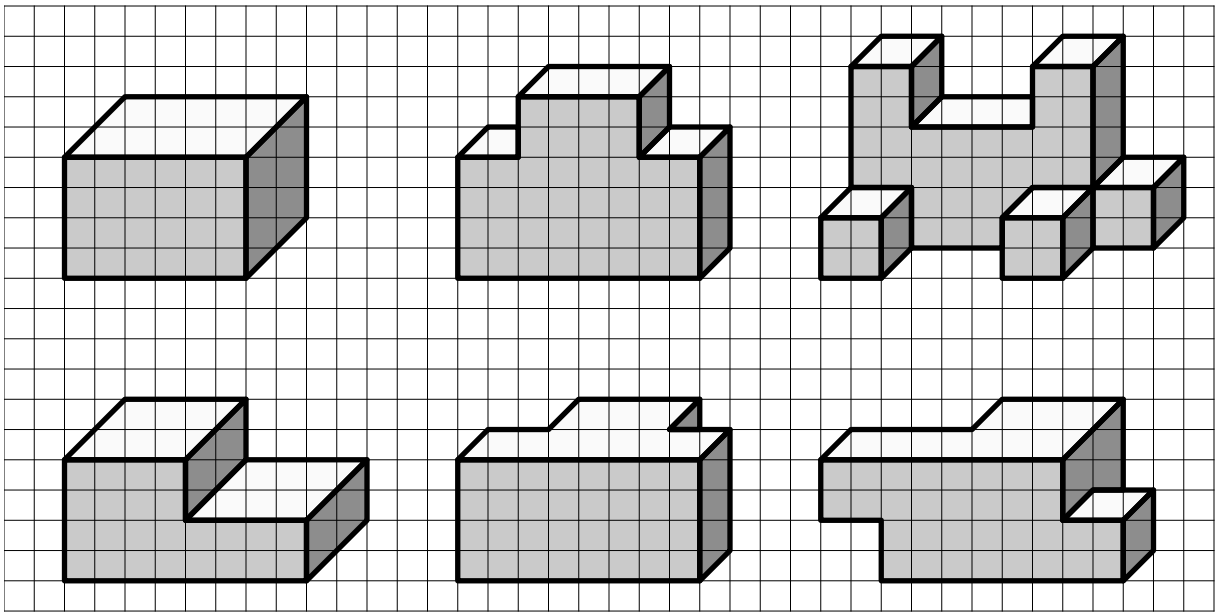

Commentaires :